GIMNASIO MODERNO CASTILLA	Asignatura: PENSAMIENTO LÓGICO	Docente: MARTHA RAMIREZ
	TALLER DE REFUERZO II PERIODO AÑO: 2017	GRADO TRANSICIÓN

LOGRO 1: MANTIENE UNA ADECUADA ATENCIÓN Y CONCENTRACIÓN COMPRENDIENDO Y SIGUIENDO LAS INSTRUCCIONES DURANTE EL DESARROLLO DE JUEGOS Y ACTIVIDADES.

ACTIVIDADES

1.

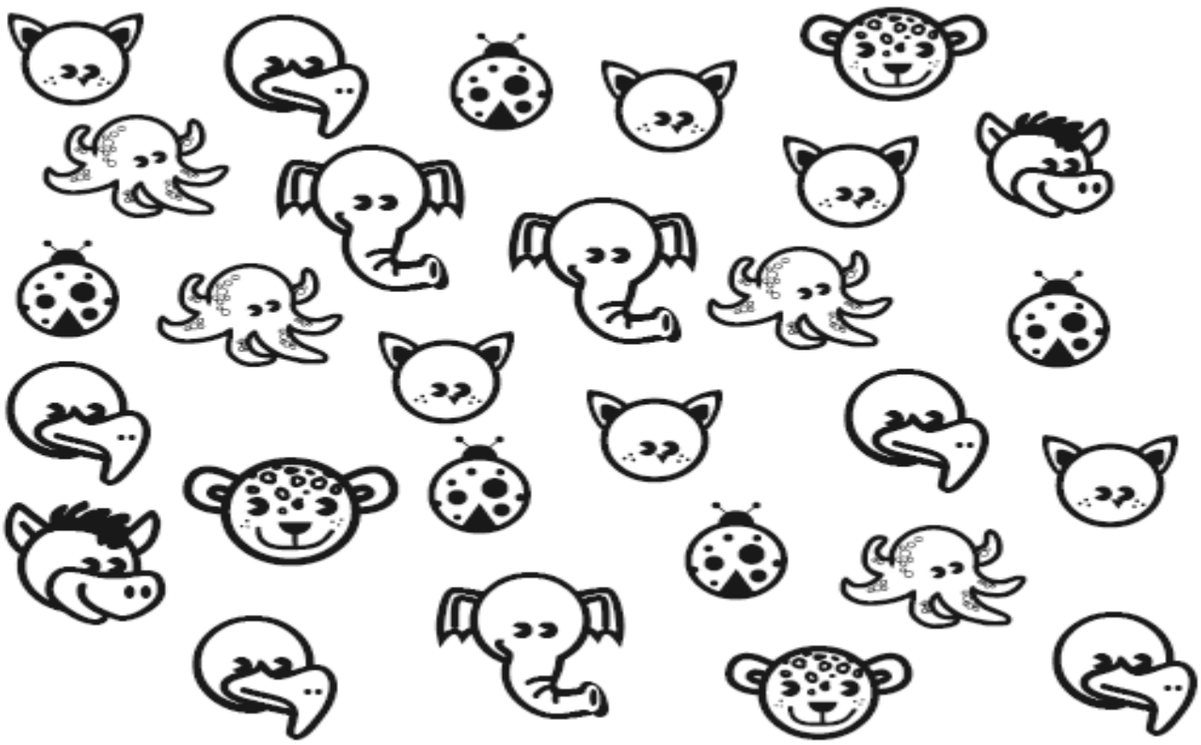

Colorea los animales según las instrucciones de abajo.

Hay dos pulpos rojos.
Hay un burro marrón.
Hay cinco mariquitas rojas.
Hay dos gatos naranjas y uno negro.
Hay un elefante rosa y otro gris.
Hay dos loros verdes, uno azul y otro morado.
Hay un guepardo gris y dos naranjas

2.

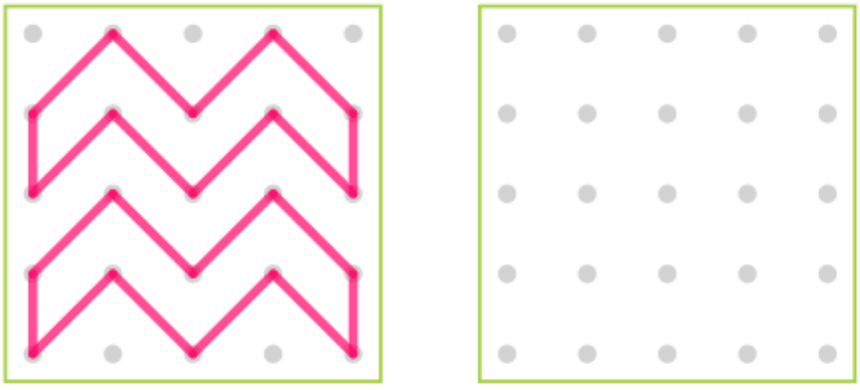

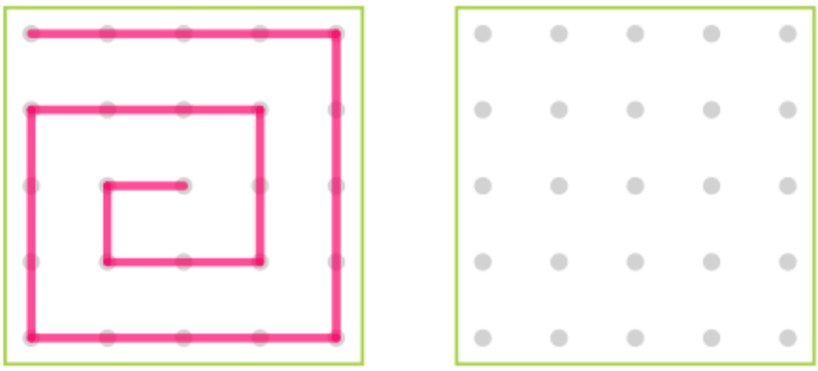

Observa con atención y concentración las figuras en forma simétrica de la izquierda y reprodúcela al lado derecho guiándote por los puntos.

3.

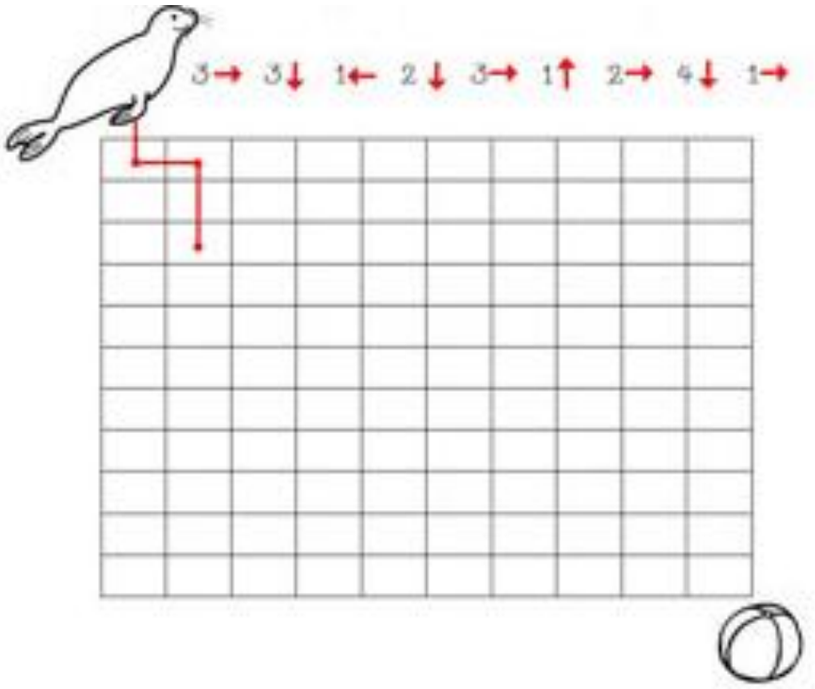

Sigue las indicaciones de las flechas y ayuda la foca a coger su pelota. Colorea los dibujos.

LOGRO 2. RECONOCE EL NÚMERO QUE VA ANTES Y DESPUÉS EN LA SERIE DEL 1 AL 30.

ACTIVIDADES

1.

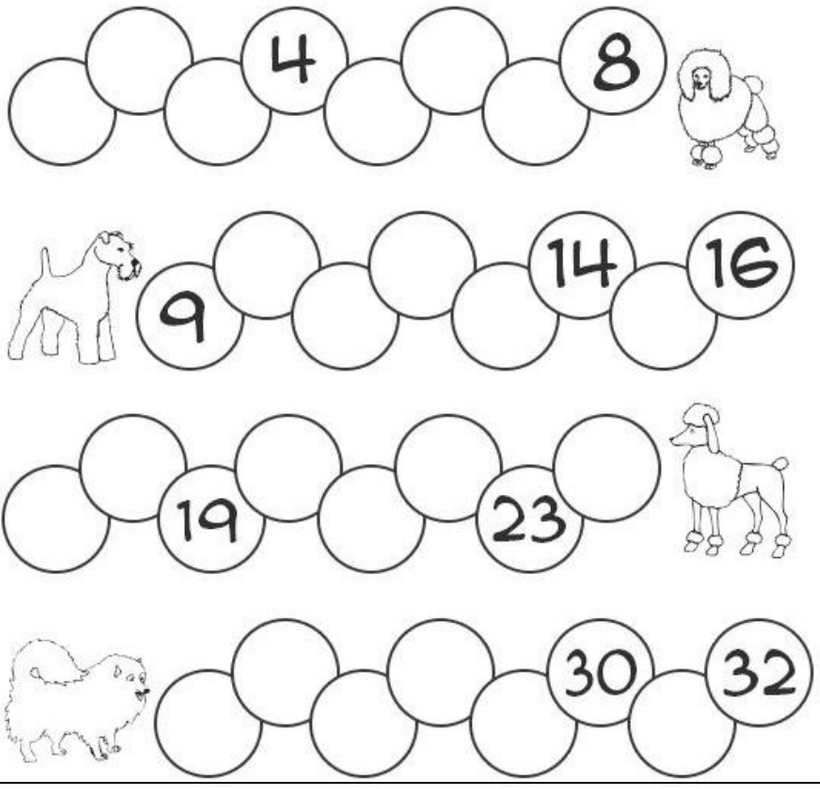

Completa la serie

2.

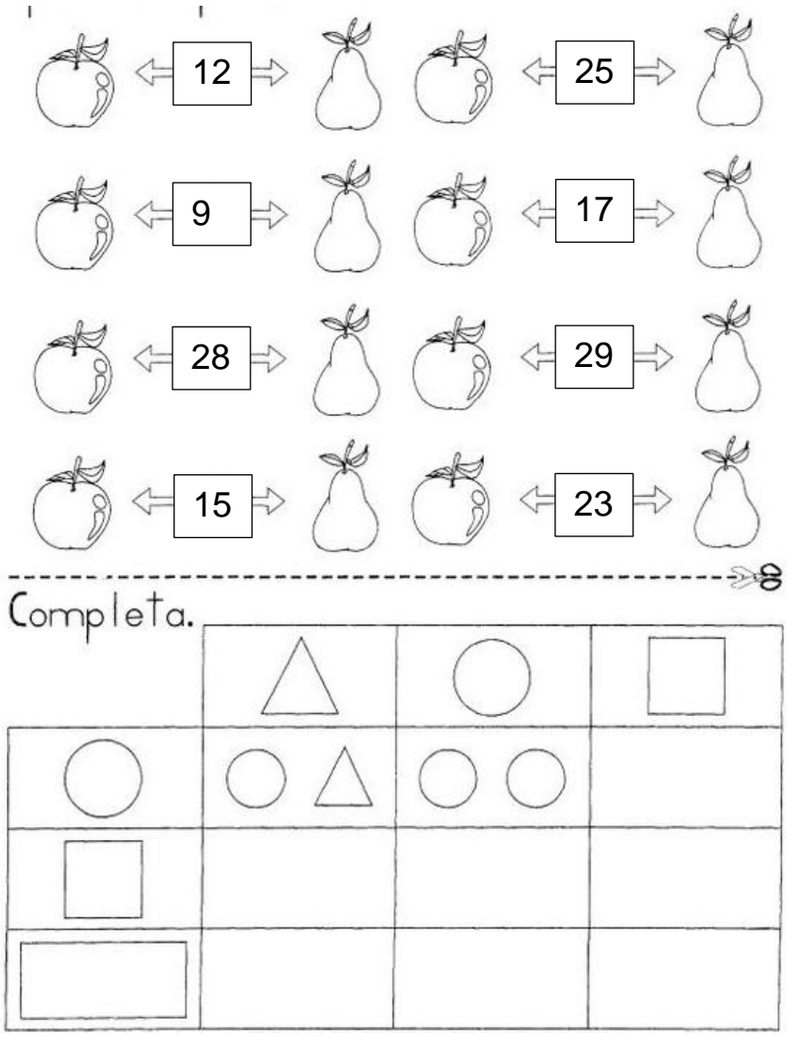

Escribe el número que va antes y el número que va después, luego completa la serie.

3.

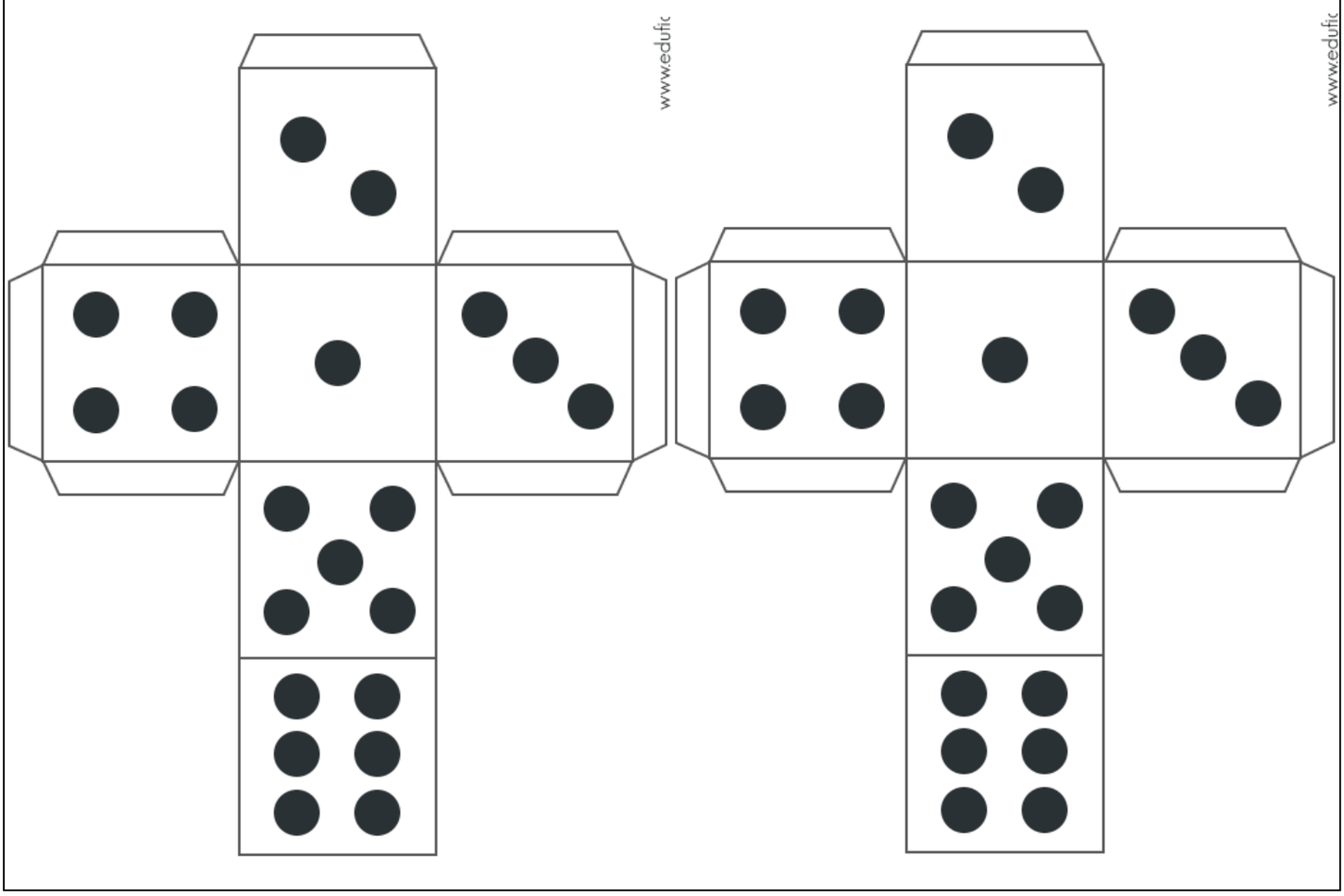

Pega los dados en cartulina, recórtalos y ármalos con ayuda de papitos.

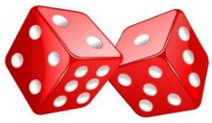

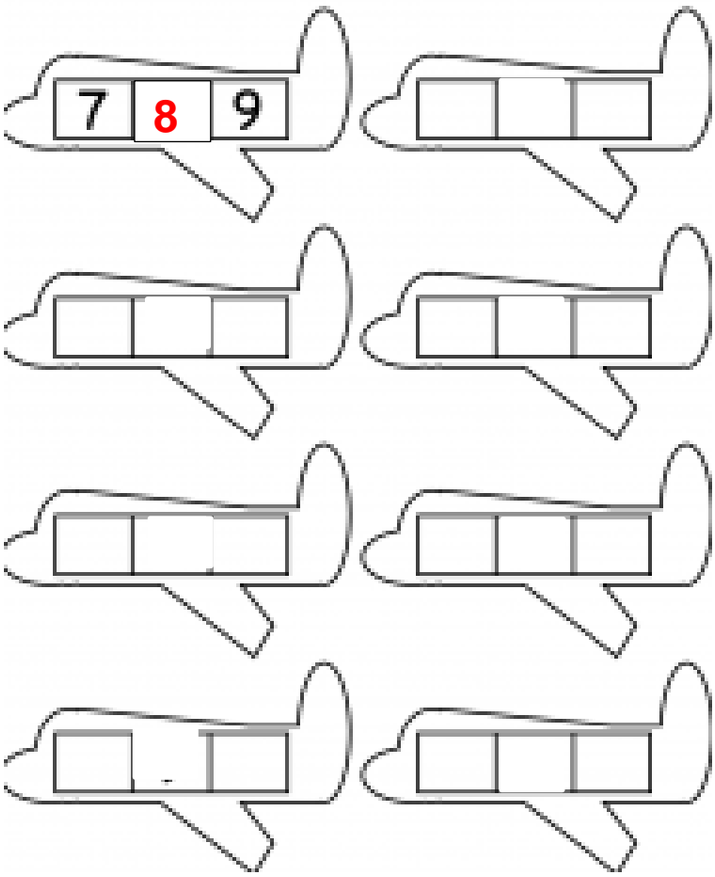

Con los dados armados juega, lanzando y escribiendo en el cuadro de la mitad de los aviones el número que descubriste, luego completa escribiendo el número que va antes y el que a después.

LOGRO 3. RESUELVE PROBLEMAS SENCILLOS LÓGICO MATEMÁTICO DE SUMA Y RESTA.

ACTIVIDADES

1.

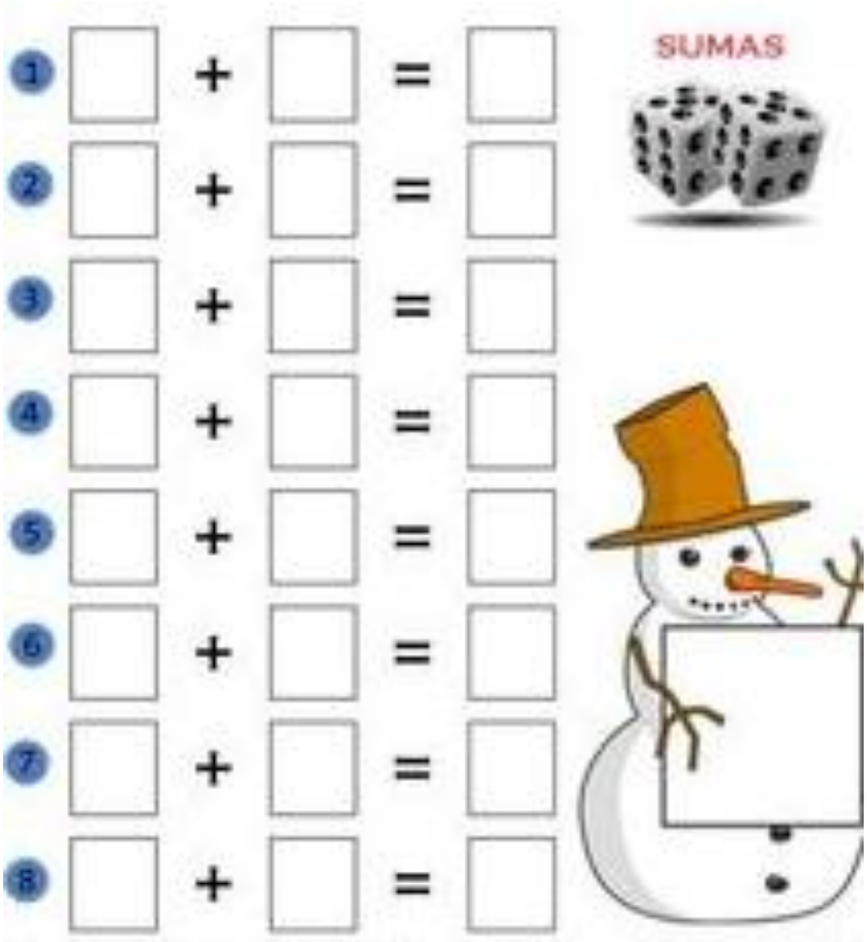

Lanza dos dados, escribe el número y calcula las sumas.

2.

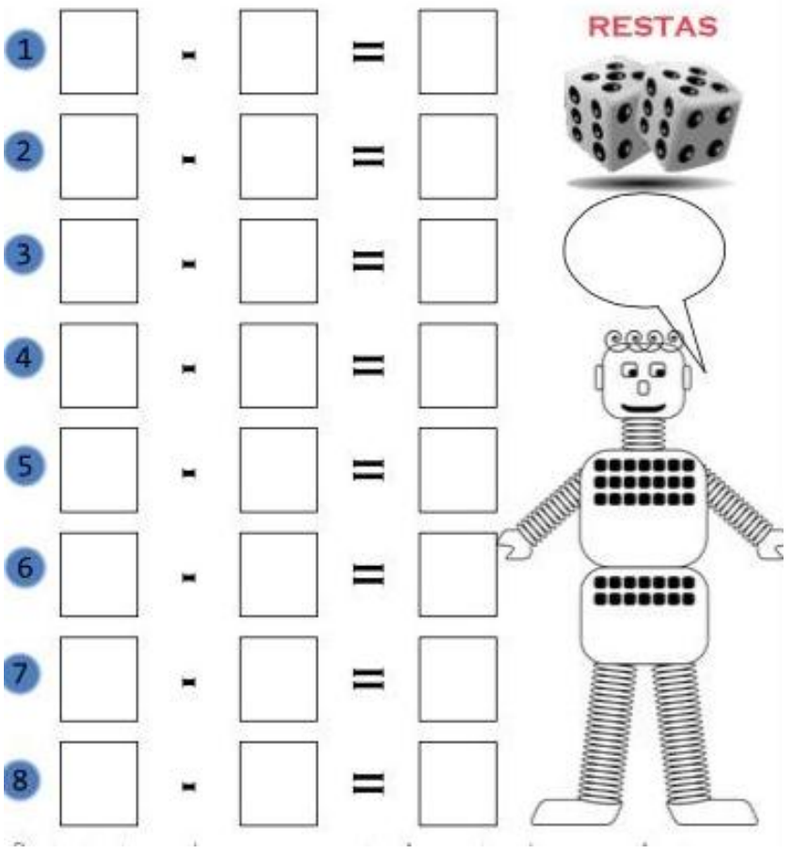

Lanza dos dados, escribe el número y calcula las restas

3.

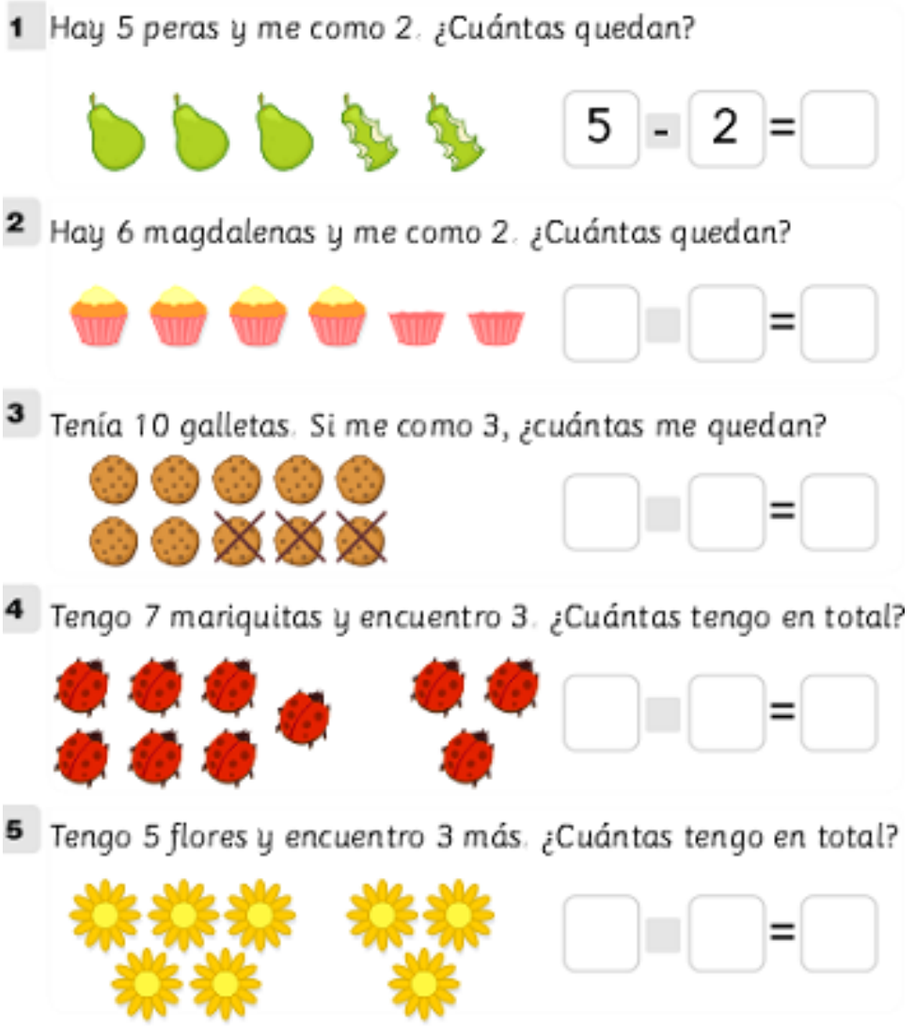

Resuelve los siguientes problemas matemáticos.